Exercice 65

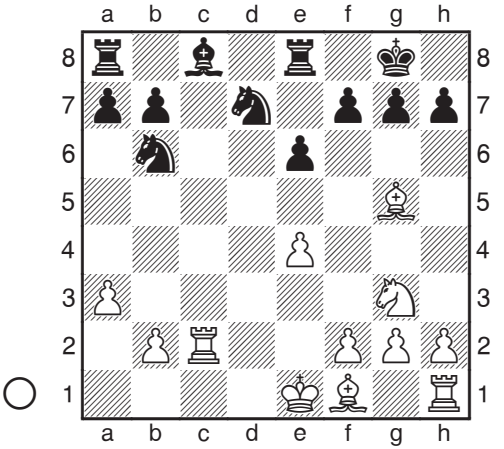

Comment les Blancs peuvent-ils obtenir un grand avantage ?

Exercice 66

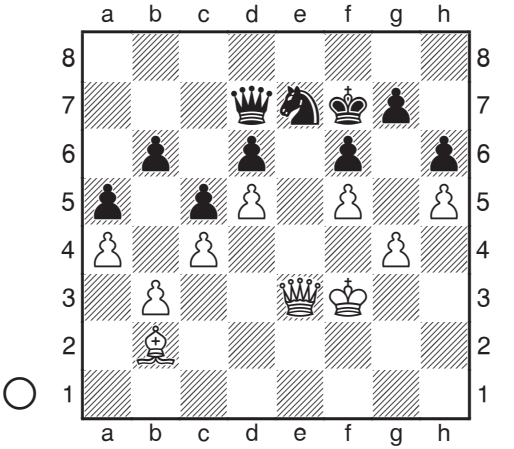

Quel plan de gain voyez-vous pour les Blancs ?

Exercice 67

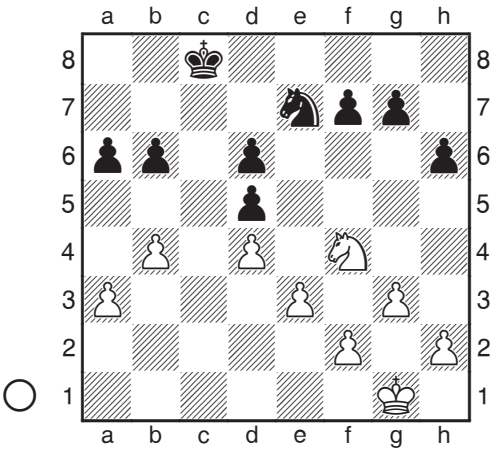

Comment les Blancs peuvent-ils obtenir un grand avantage ?

Exercice 68

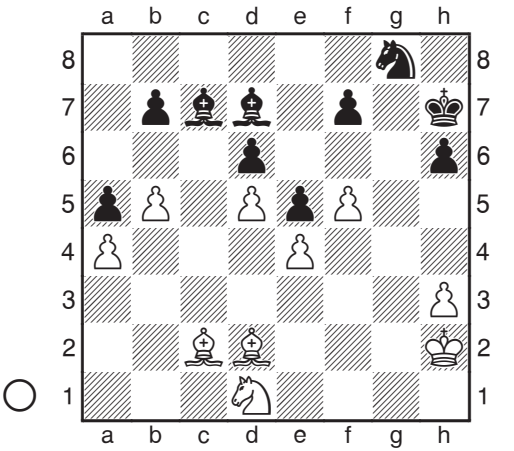

Pouvez-vous trouver le gain pour les Blancs ?